CLASSE :	NOM :

INFORMATIQUE - MATHS
EXERCICES DE RÉINVESTISSEMENT
NIVEAU 1 - **FICHE 3** - 14 LOGICIELS

ICÔNE	NOM	OBJECTIF	DATE	RÉUSSITE
	BOUL01	Calculer des additions à l'aide d'un boulier virtuel (1 à 9).		
	BOUL02	Calculer des additions à l'aide d'un boulier virtuel (1 à 9).		
	BOUL03	Calculer des additions à l'aide d'un boulier virtuel (1 à 9).		
	BOUL04	Calculer des additions à l'aide d'un boulier virtuel (1 à 9).		
	BOUL05	Calculer des additions à l'aide d'un boulier virtuel (1 à 9).		
	BOUL06	Calculer des additions à l'aide d'un boulier virtuel (1 à 9).		
	BOULSOU1	Calculer des soustractions à l'aide d'un boulier virtuel (1 à 9).		
	BOULSOU2	Calculer des soustractions à l'aide d'un boulier virtuel (1 à 9).		
	BOULSOU3	Calculer des soustractions à l'aide d'un boulier virtuel (1 à 9).		
	BOULSOU4	Calculer des soustractions à l'aide d'un boulier virtuel (1 à 9).		
	BOULSOU5	Calculer des soustractions à l'aide d'un boulier virtuel (1 à 9).		
	FORMES01	Reconnaître et colorier des formes.		
	LOURLEG1	Déterminer quel est le plus lourd et le plus léger.		
	LOURLEG2	Déterminer quel est le plus lourd et le plus léger.		